Multisensuelles Lernkonzept
Matto der Wattwurm® – Kinder lernen von der Natur
Lernstufe 1 · Modul 4

Matto entdeckt die Formen

myrtelverlag
Lehrer entwickeln für Kinder

Inhalt

Ein Schiff ist gestrandet 3
Würfelspiel mit einem Partner 5
Abdrücke im Watt 7
Abdrücke – Körper und Flächen 8
Formen 9
Erkennst du alle Formen? 10
Formenrätsel 11
Segelschiffe 12
Mein eigenes Bild 13
Das Lineal 14
Ein tolles Brett 15
Das Geobrett 16
Zaubern mit dem Geobrett 17
Ein Schiff fährt vorüber 18
Tangram 19, 20
Die Symmetrie der Meerestiere 21
Ein dicker Fisch? 22
Ein zweites Schiff? 23
Schiffe 24
Meerestiere-Puzzle 25
Welcher Name entsteht? 28
Anhang 29

myrtelverlag
Lehrer entwickeln für Kinder

© Myrtel® Verlag

4., unveränderte Auflage 2017

ISBN 978-3-938782-**85**-9

Alle Rechte vorbehalten.
Das Werk und seine Teile sind urheberrechtlich geschützt. Jede Nutzung in anderen als den gesetzlich zugelassenen Fällen bedarf der vorherigen schriftlichen Einwilligung des Verlages.
Hinweis zu § 52 a UrhG: Weder das Werk noch seine Teile dürfen ohne eine solche Einwilligung eingescannt und in ein Netzwerk eingestellt werden.
Dies gilt auch für Intranets von Schulen und sonstigen Bildungseinrichtungen.

Satz/Layout: PrePress-Salumae.com, Kaisheim

www.myrtel.de

FSC
www.fsc.org
MIX
Papier aus verantwortungsvollen Quellen
FSC® C130643

www.myrtel.de · Bestell-Nr. 85

Ein Schiff ist gestrandet

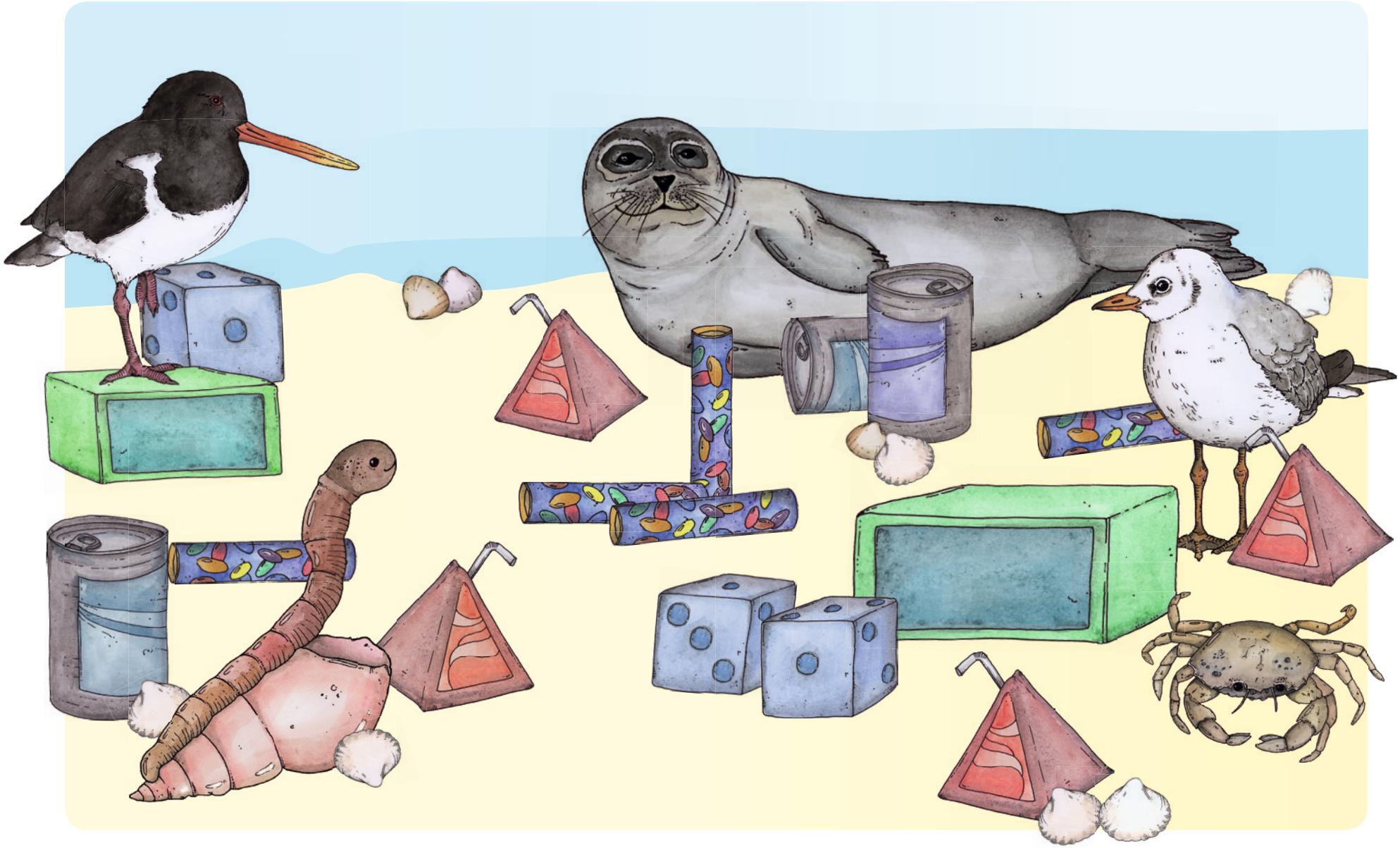

Erzähle!

www.myrtel.de · Bestell-Nr. 85

Abdrücke – Körper und Flächen

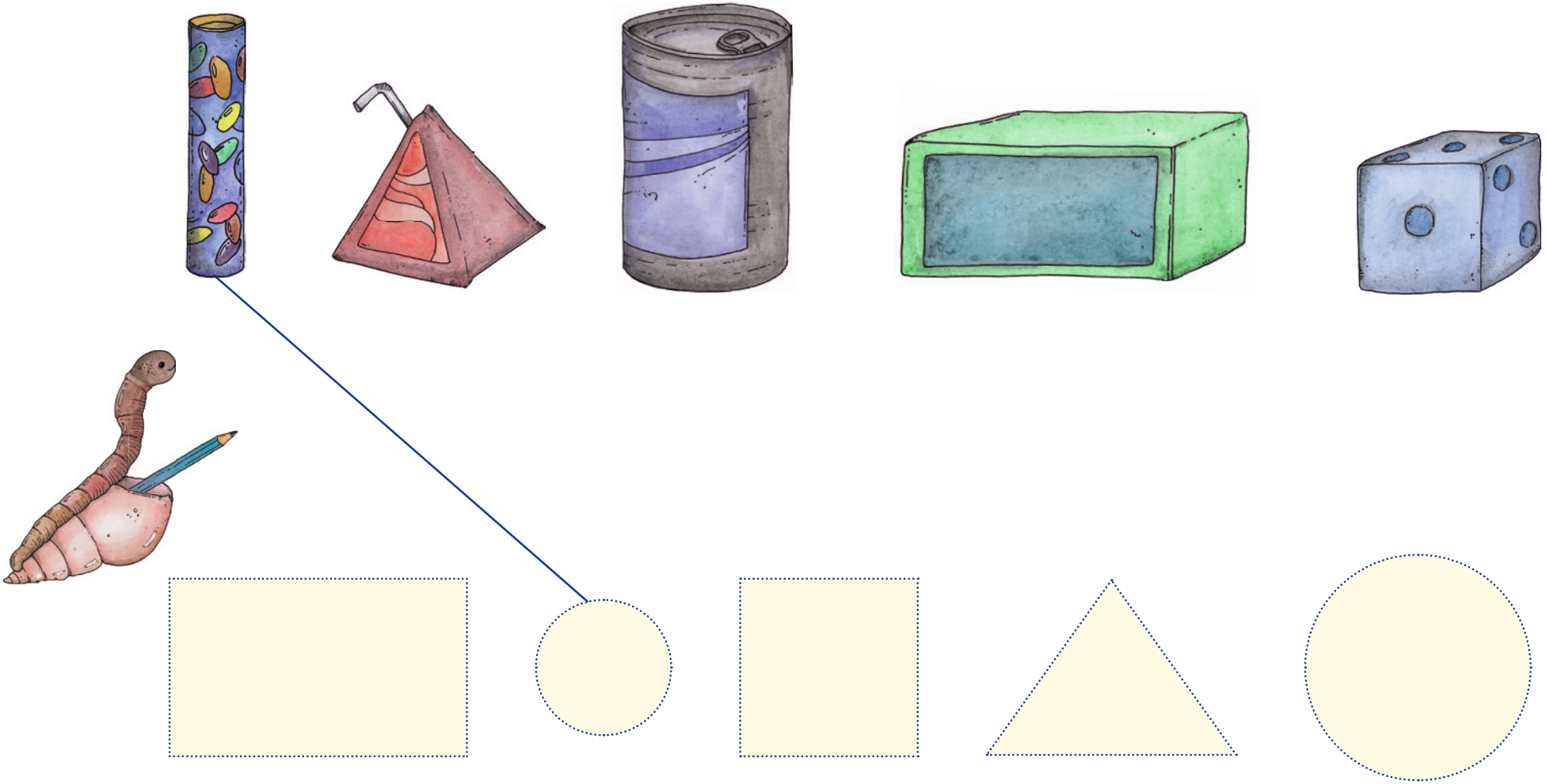

Welcher Abruck gehört zu welchem Körper? Verbinde!

www.myrtel.de · Bestell-Nr. 85

Erkennst du alle Formen?

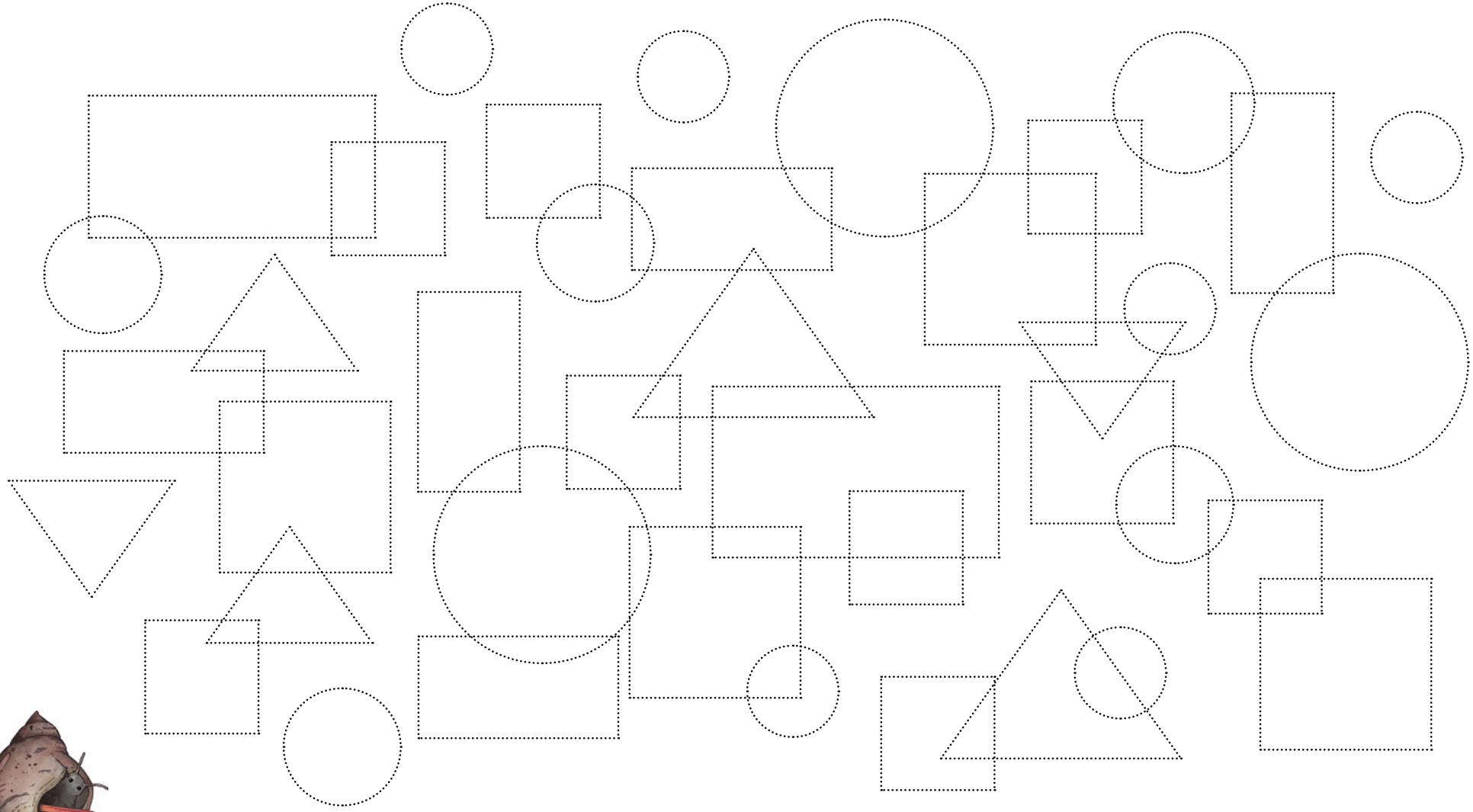

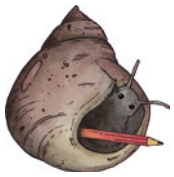

Fahre alle Quadrate ▢ in Blau, alle Kreise ◯ in Gelb, alle Dreiecke △ in Grün und alle Rechtecke ▭ in Rot nach!

www.myrtel.de · Bestell-Nr. 85

Das Lineal

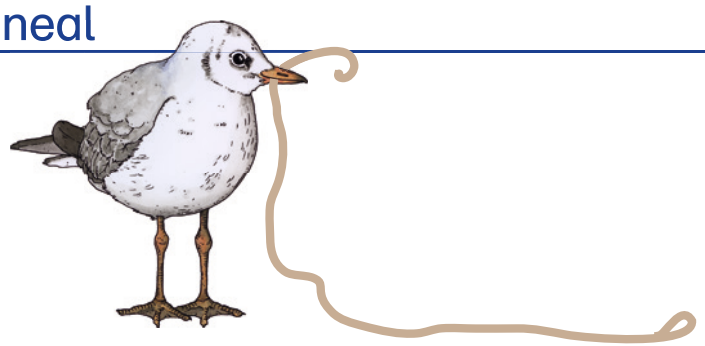

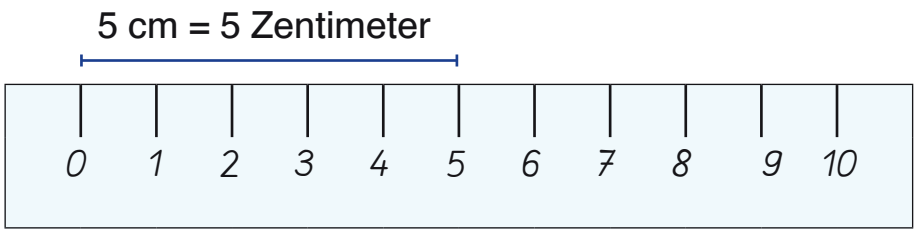

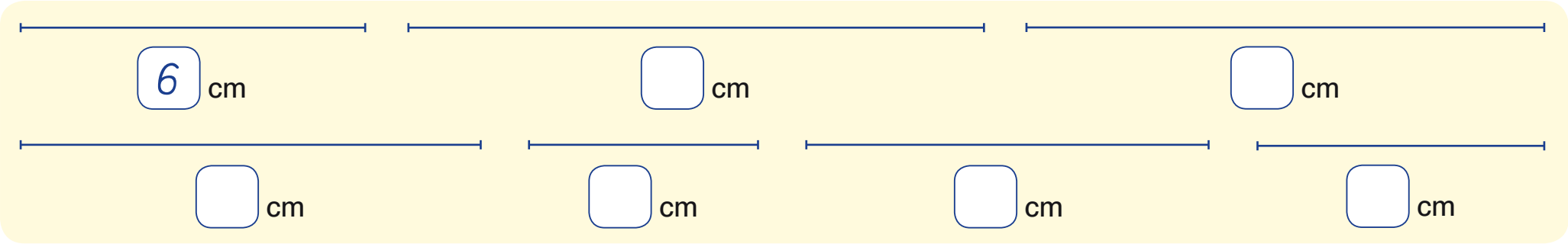

Matto und Graubart finden ein Lineal. Dort liegen auch einige Seilstücke. Hilf Matto und Graubart beim Messen!

Mit dem Lineal kann Matto gerade Linien zeichnen und Strecken messen.

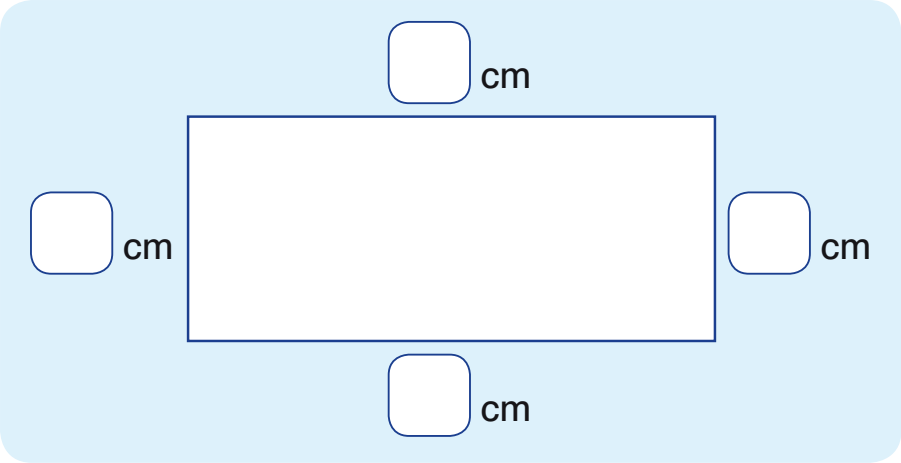

Wie lang sind die Seiten des Rechtecks?

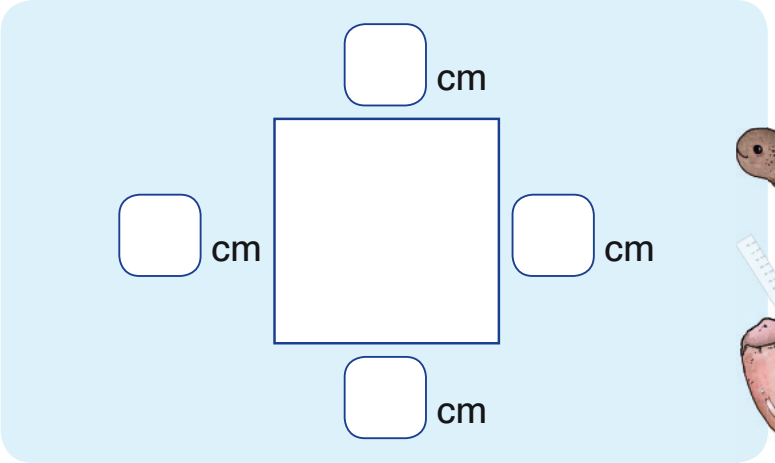

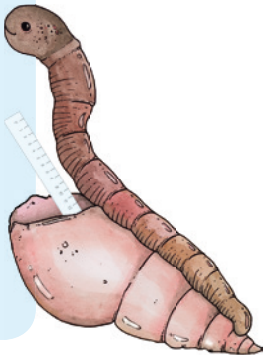

Wie lang sind die Seiten des Quadrats?

www.myrtel.de · Bestell-Nr. 85

Zaubern mit dem Geobrett

Elle und Matto haben die gleiche Figur gespannt. Was ist geschehen?

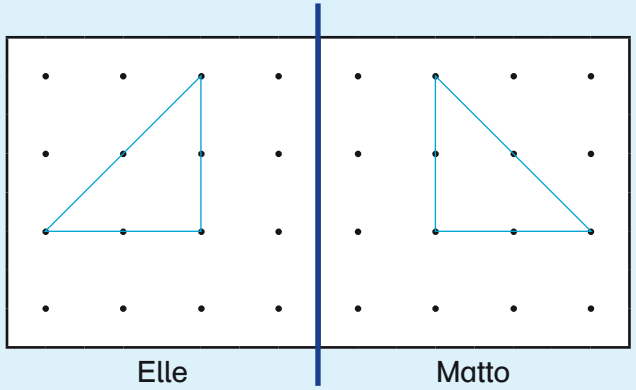

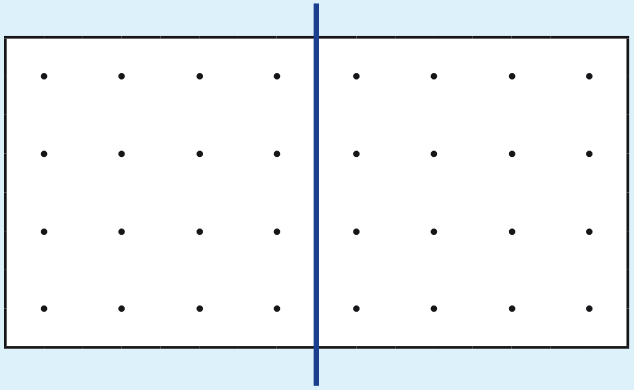

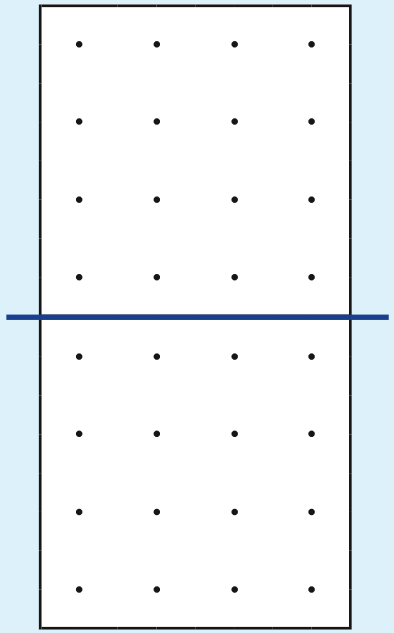

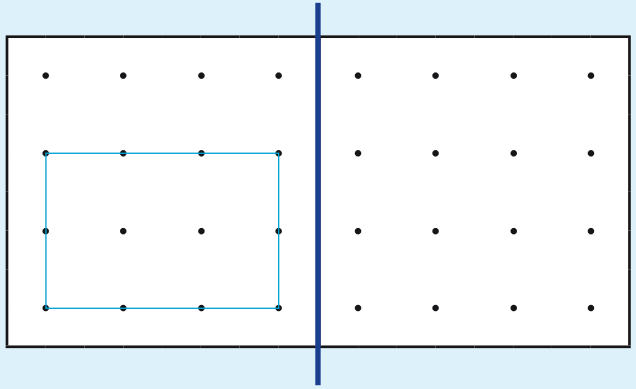

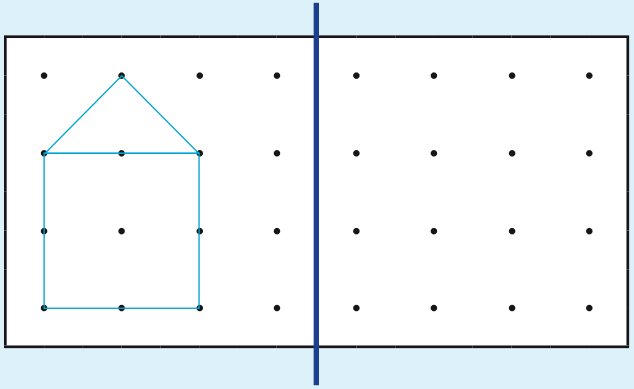

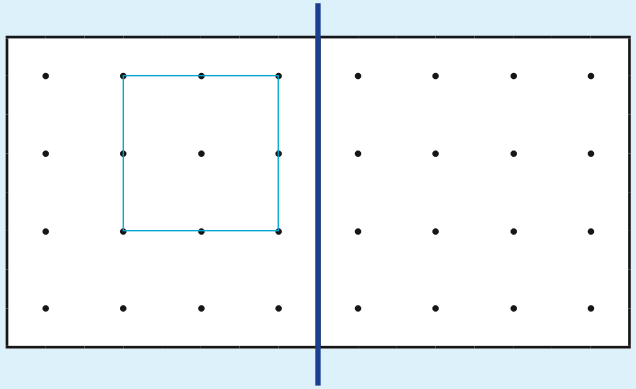

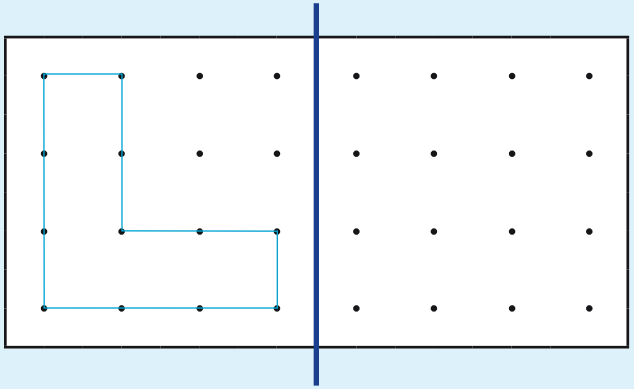

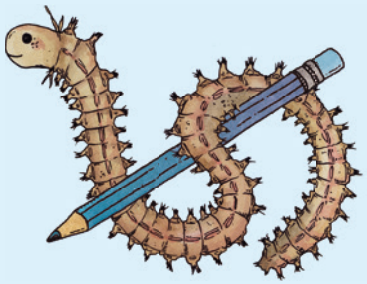

Elle spannt nun Bilder, Matto soll sie spiegeln. Hilf Matto!

www.myrtel.de · Bestell-Nr. 85

Ein dicker Fisch?

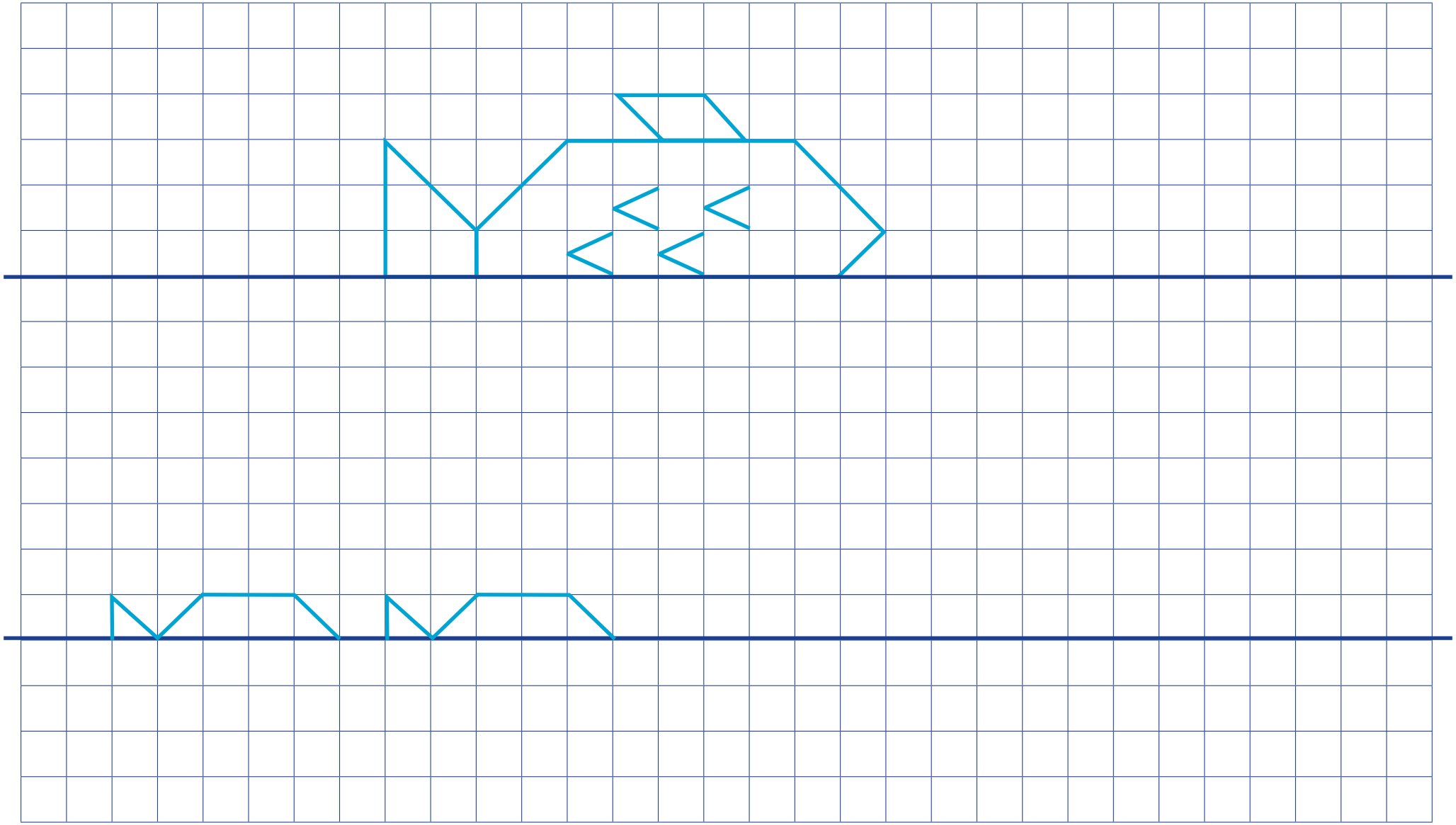

Spiegle den Fisch an der Spiegelachse und zeicne ihn auf! Male ihm zum Schluss ein Auge!

www.myrtel.de · Bestell-Nr. 85