1. Darstellung von Zahlen als Strichliste- Zahlenraum bis 20 (3)

▶ Schreibe auf, wie viele Blüten zu sehen sind. Notiere auch als Strichliste.
Male die Zehner blau und die Einer rot an.

Name: _____

Mengen und Zahlen als Strichliste

Menge	Zahl	Strichliste
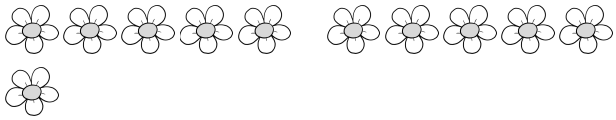		
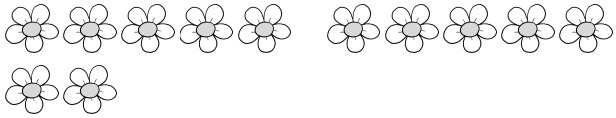		
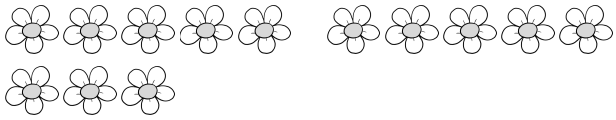		
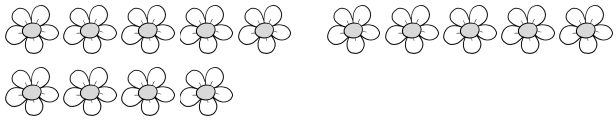		
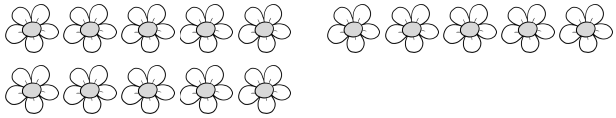		
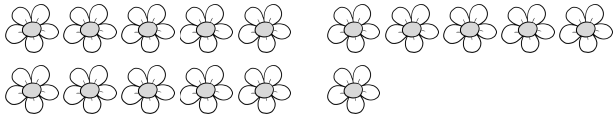		
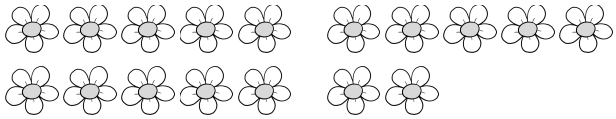		
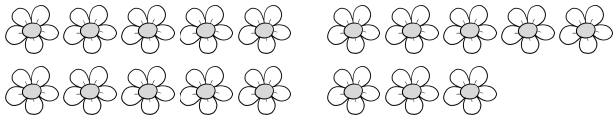		
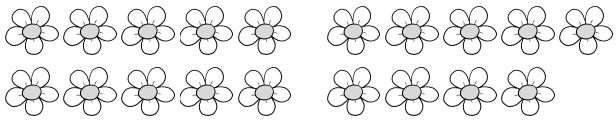		
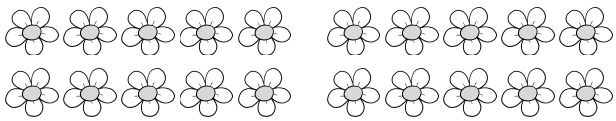		

© Persen Verlag

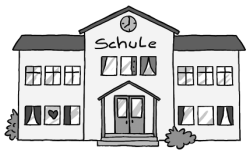

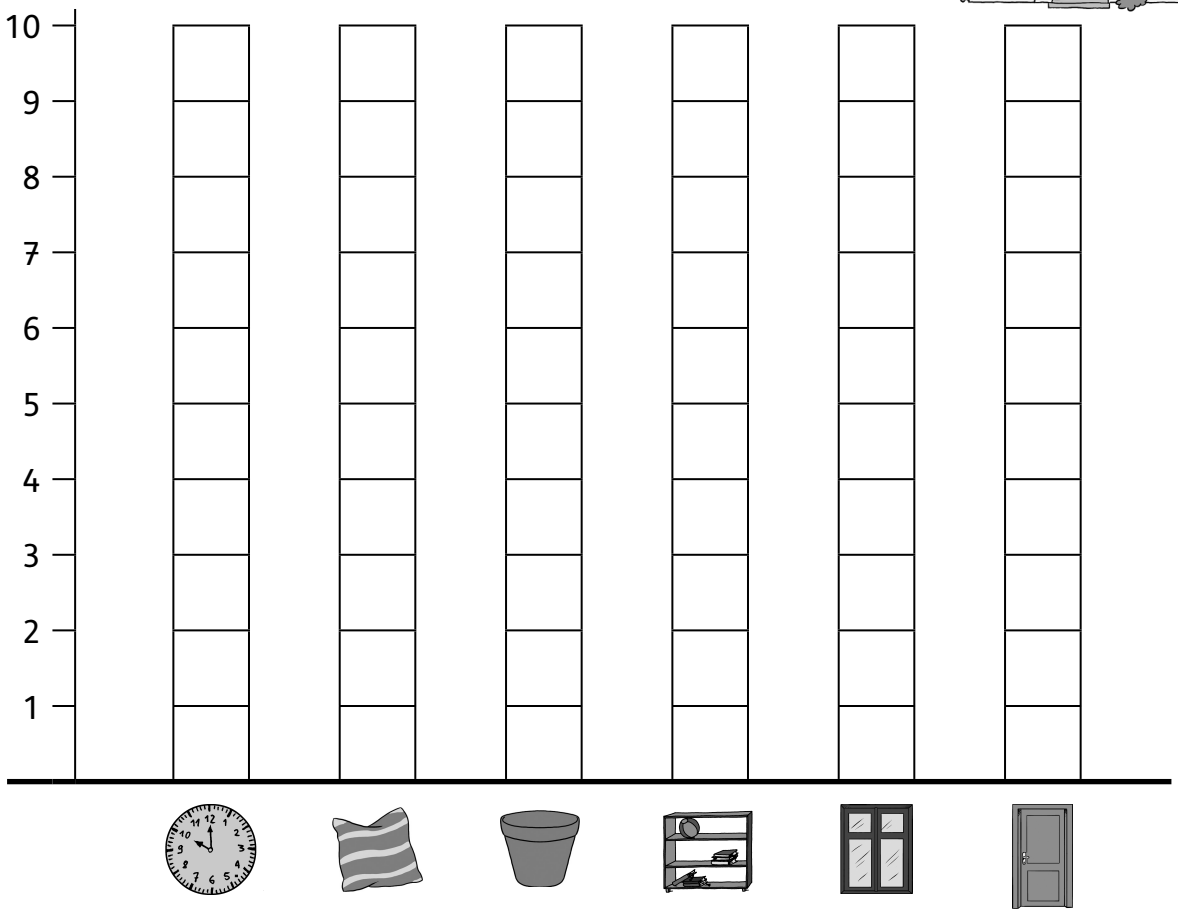

▶ Zähle die Gegenstände in der Klasse.
Fertige dazu eine Strichliste und das passende Schaubild an.

Name: _____

Klassenzimmer (Tabelle mit Strichliste)

Uhren	
Kissen	
Blumentöpfe	
Regale	
Fenster	
Türen	

Schaubild A (Säulen)

© Persen Verlag

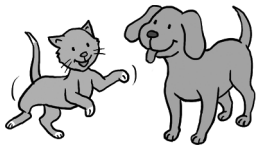

▶ Trage die Tiere richtig in die Strichliste ein. Du kannst schreiben oder malen.

Name: _____

Haustiere (Tabelle mit Strichliste)

	𝍸 𝍸 𝍸

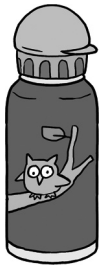

▶ Ergänze zu jedem Getränk die Strichliste. Lies im Diagramm ab.

Name: _____

Pausengetränk

	Tee	Limo	Apfel-schorle	Sprudel-wasser	stilles Wasser	Saft
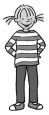						
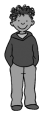						

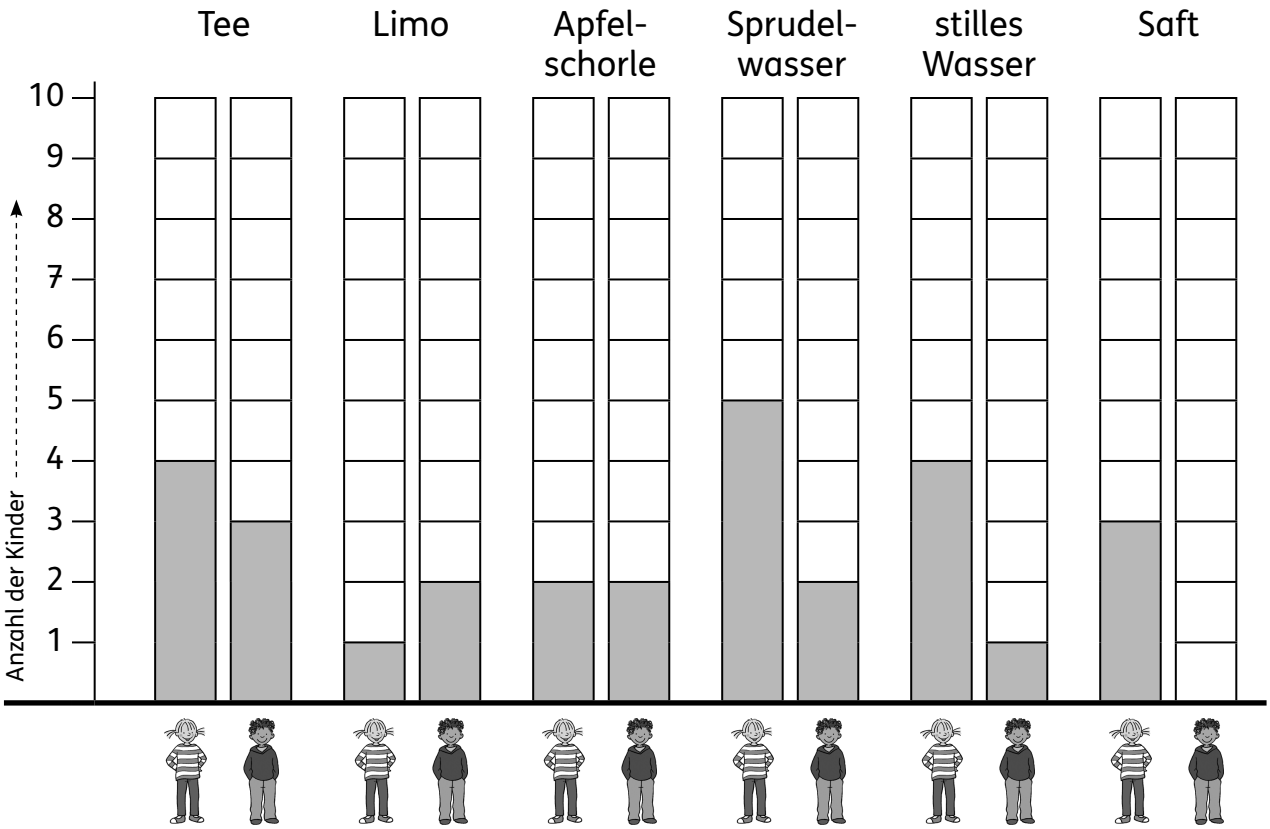

Schaubild F (Säulen)

© Persen Verlag