Mein dicker Rätselblock

WEIHNACHTEN

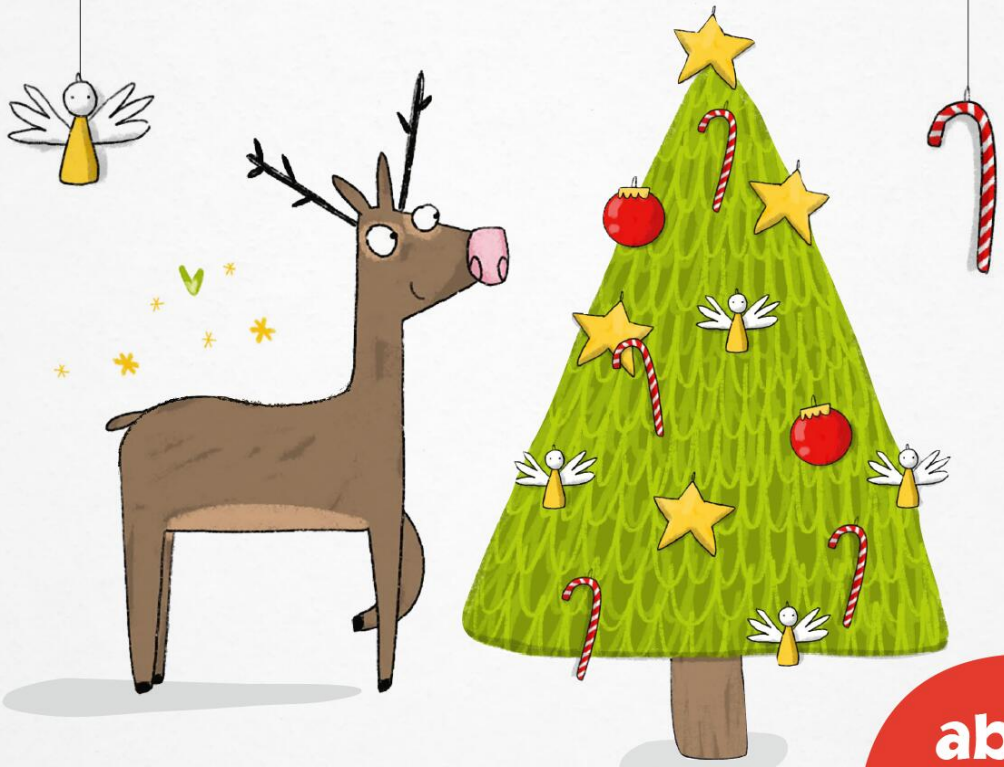

ab 4 Jahren

arsEdition

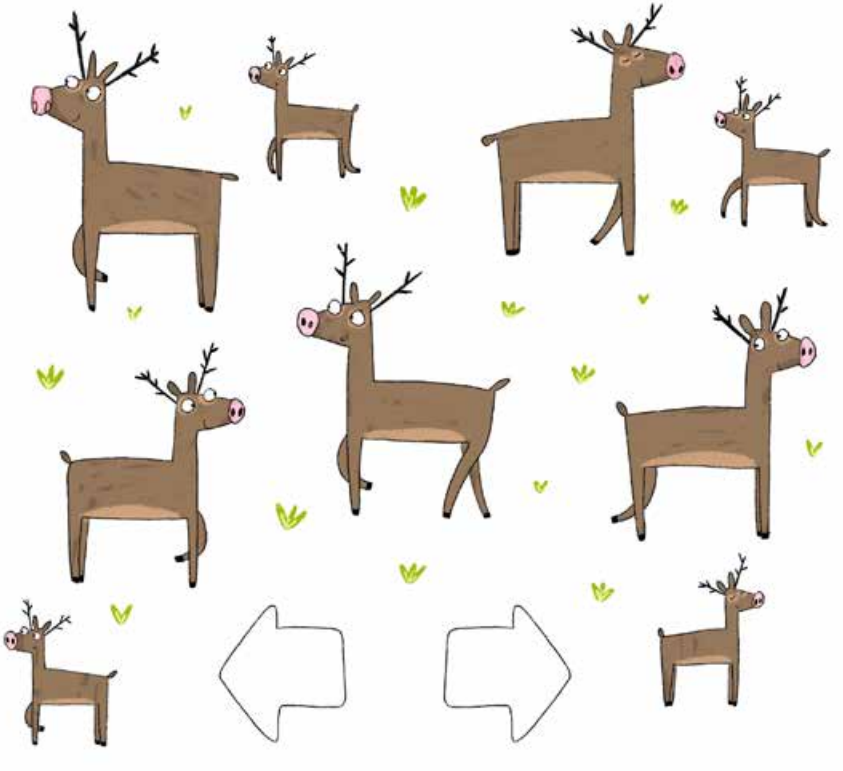

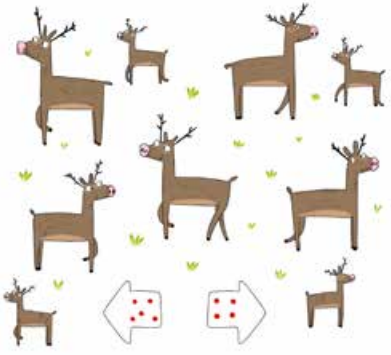

Die Rentiere laufen auf und ab. Wie viele Rentiere laufen nach links und wie viele nach rechts?
Male jeweils die passende Anzahl Punkte in die Pfeile.

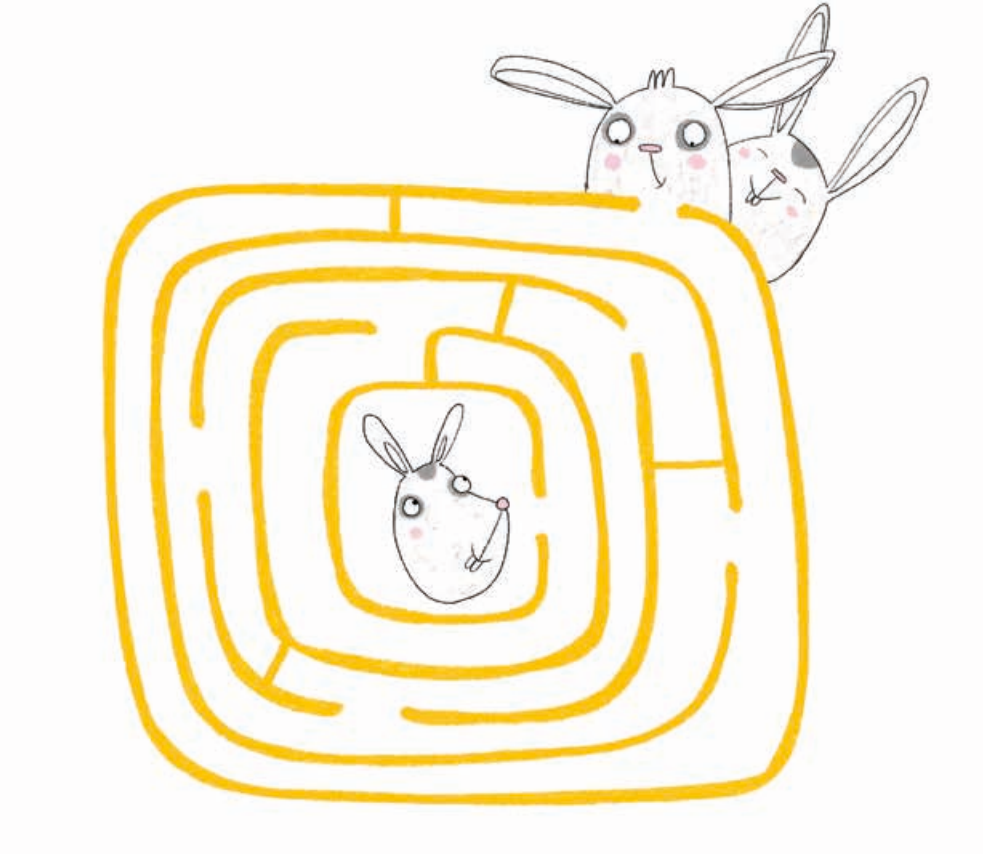

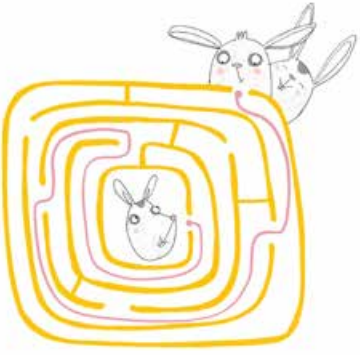

Kannst du dem kleinen Schneehäschen den
Weg zu seinen Eltern zeigen?
Spure den richtigen Weg nach.

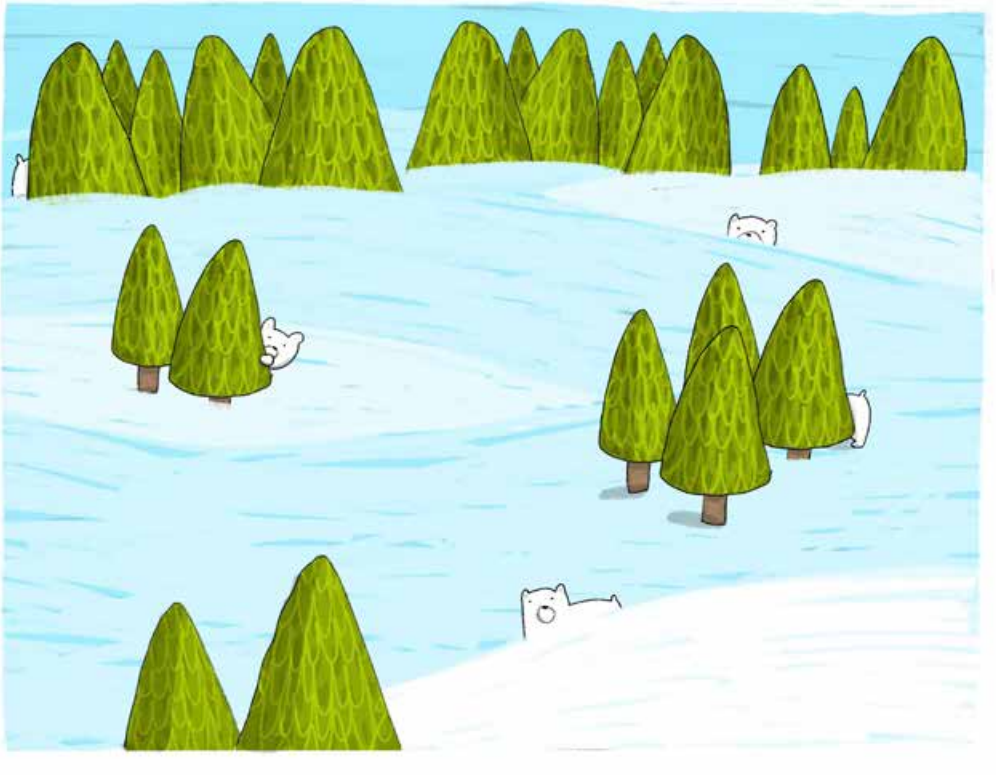

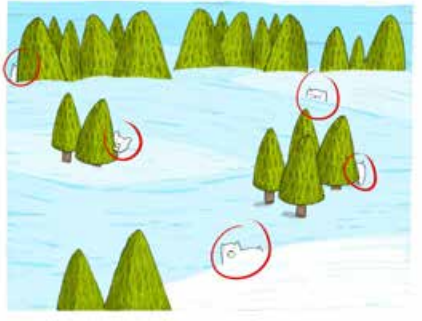

Die kleinen Eisbären spielen Verstecken.
Kannst du alle 5 Eisbären finden?

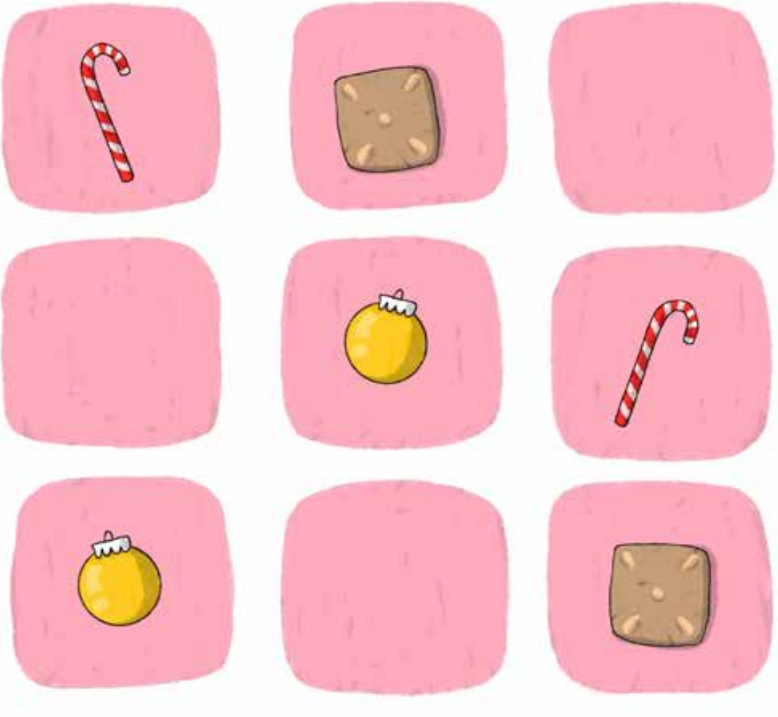

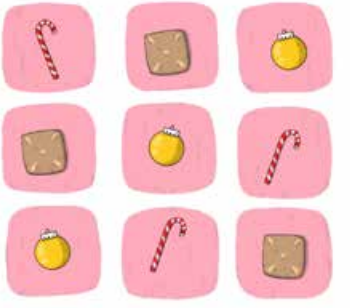

In jeder Reihe und in jeder Spalte darf jeder Gegenstand nur einmal vorkommen. Welcher Gegenstand kommt in welches Kästchen? Schau genau und zeichne dazu.

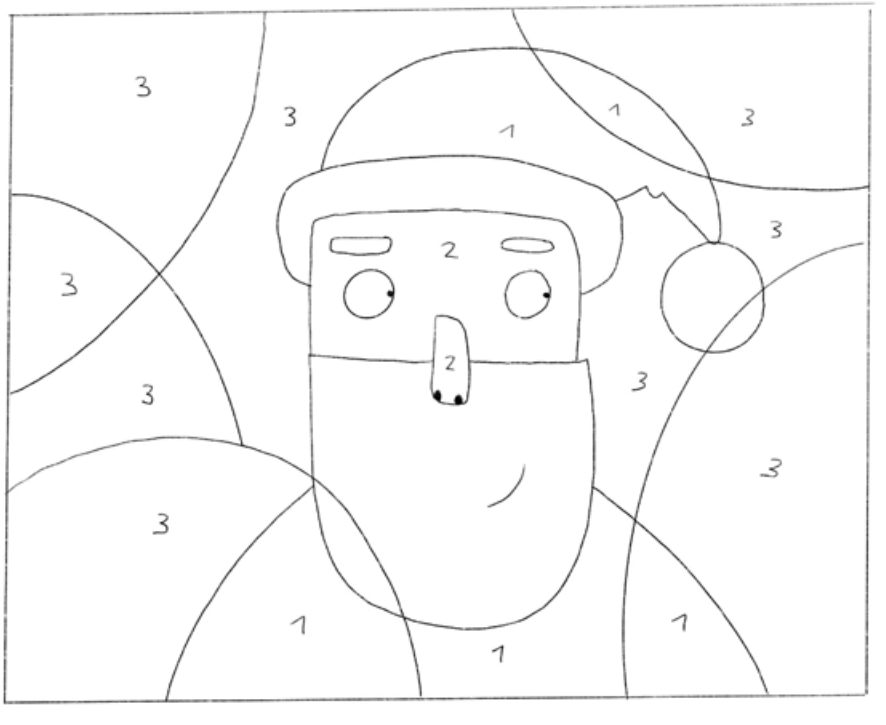

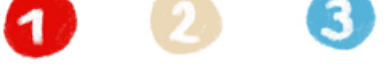

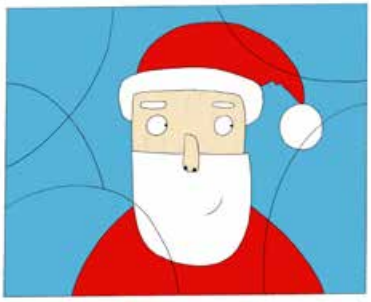

Welches Bild verbirgt sich hier? Male die Felder in den richtigen Farben aus, dann weißt du es. Die Kreise unten zeigen dir die Farben.

1 2 3

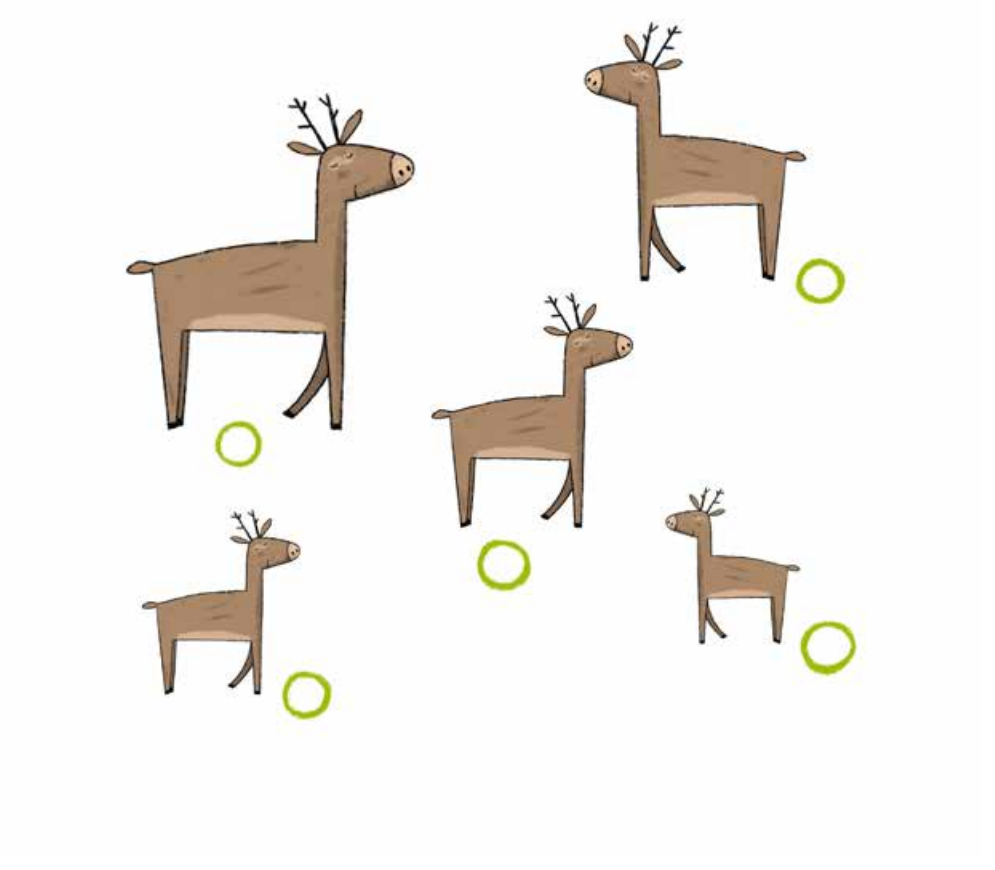

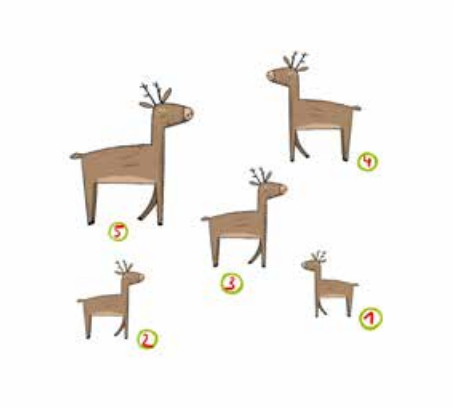

Ordne die Rentiere der Größe nach.
Beginne beim kleinsten und schreibe Zahlen in die Kästchen.

5
4
3
2
1

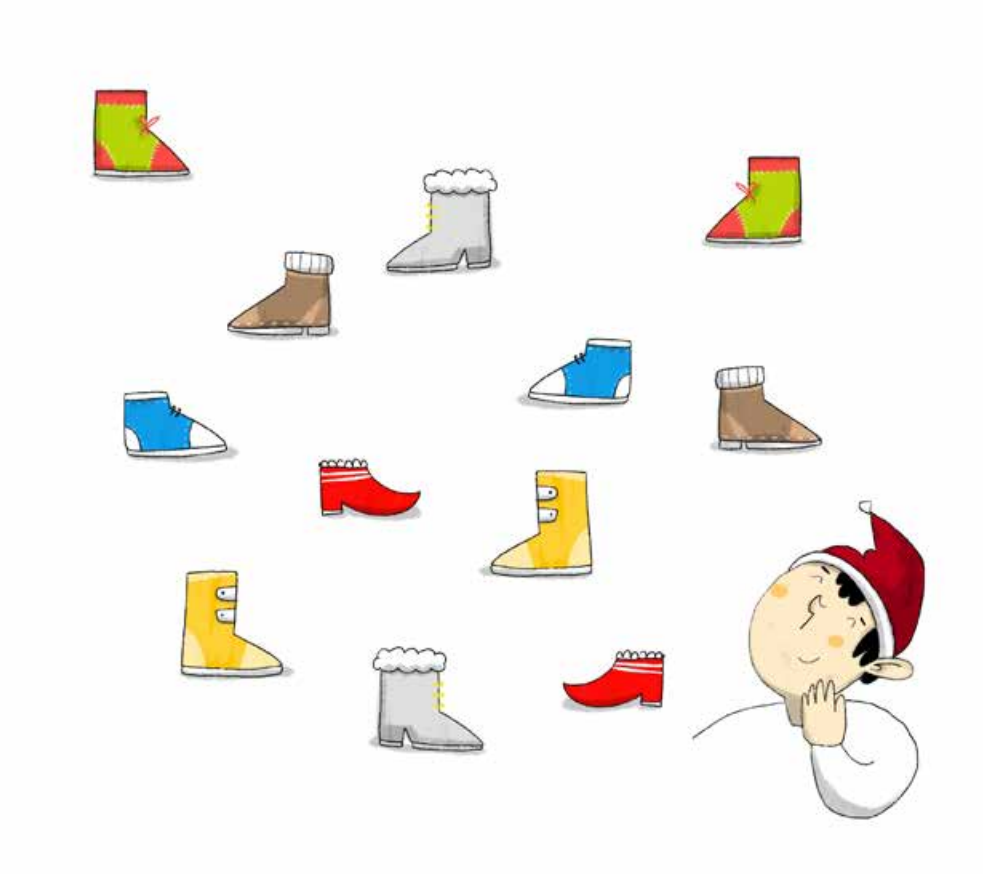

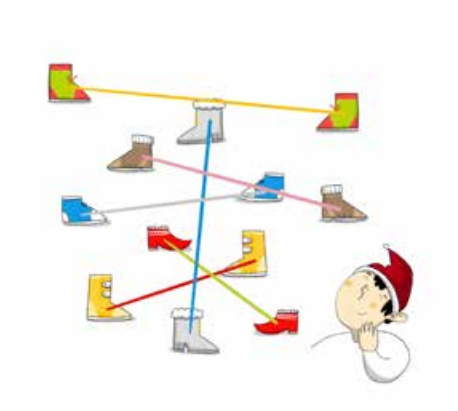

Wichtel Tomte hat alle Schuhe durcheinandergebracht.
So ein Schabernack! Kannst du die Paare finden? Verbinde.