AB 3 Zahlenzerlegung bis 10

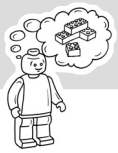

Aufgabe 1

Zähle die LEGO® Steine. Trage ein, in welche Zahlen zerlegt wurde.

a) 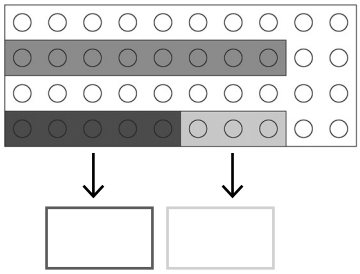

b) 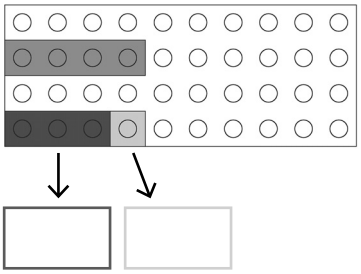

c) 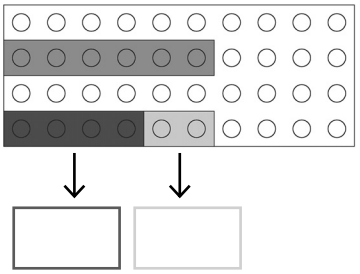

Aufgabe 2

Stecke die fehlenden LEGO Steine und trage ein.

a) 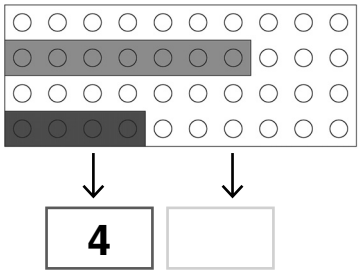

b) 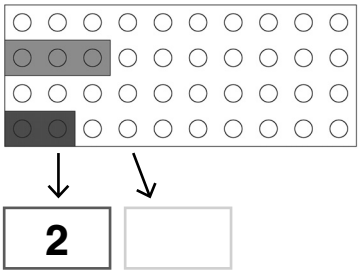

c) 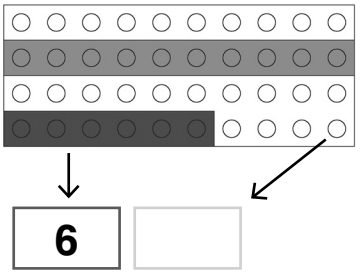

Aufgabe 3

Stecke verschiedene Möglichkeiten und trage ein.

a) 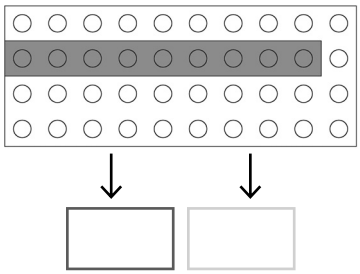

b) 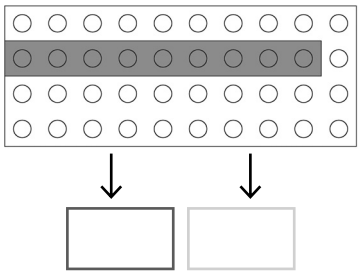

c) 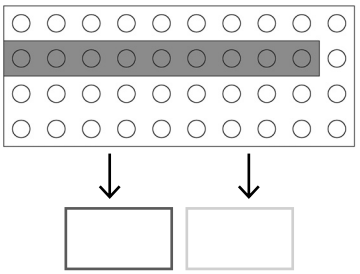

Aufgabe 4

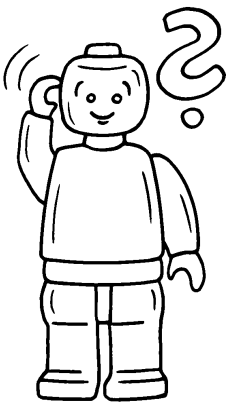

Stecke alle möglichen Zerlegungen der Zahl 7.
Wie viele Möglichkeiten findest du?

_____

_____

_____

Marco Bettner und Erik Dinges: Mathe mit LEGO® Bausteinen
© Persen Verlag, Buxtehude

AB 4 Zahlenzerlegung bis 10

Aufgabe 1
Fülle aus.

a)

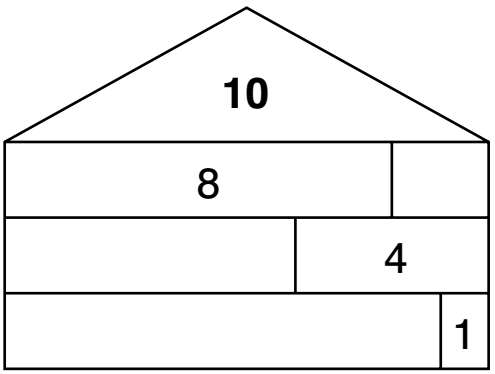

b)

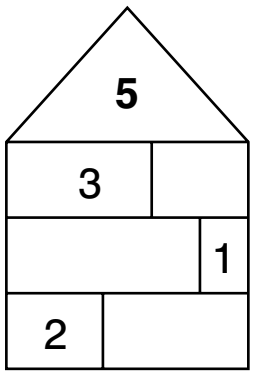

Aufgabe 2
Trage die fehlende Zahl ein.

a)

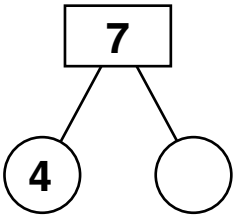

b)

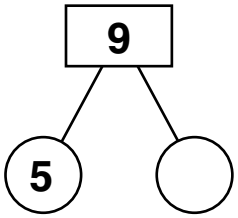

c)

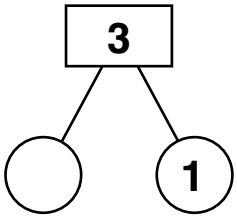

d)

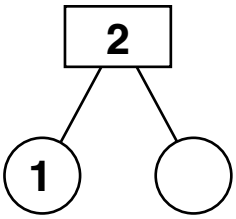

e)

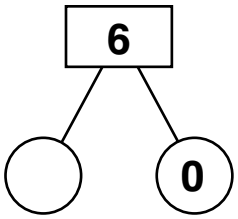

f)

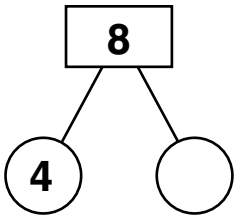

Aufgabe 3
Welche Zahl kommt wohin? Ordne zu.

a)

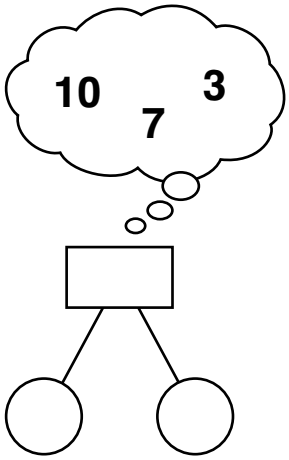

b)

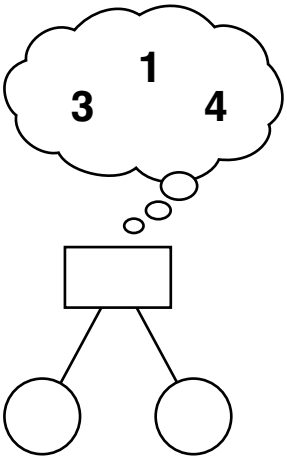

c)

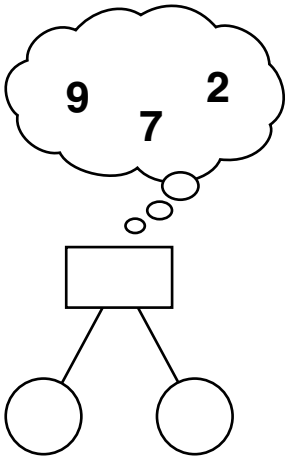

© Persen Verlag, Buxtehude

AB 7 Zahlenrelation bis 20

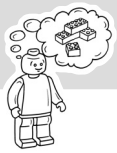

Aufgabe 1

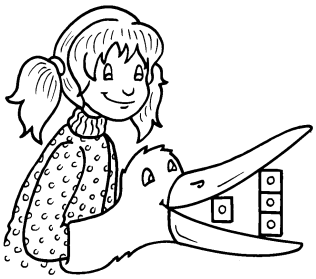

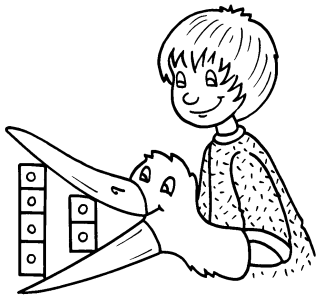

Größer oder kleiner? Setze > oder < ein.

a)

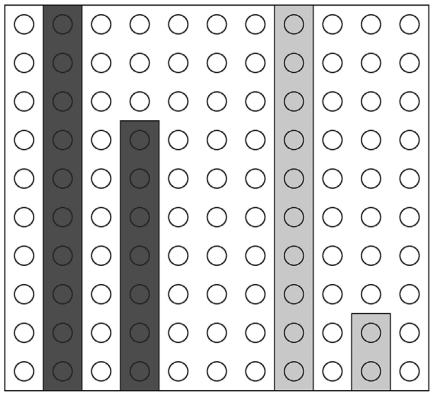

17 ◯ 12

b)

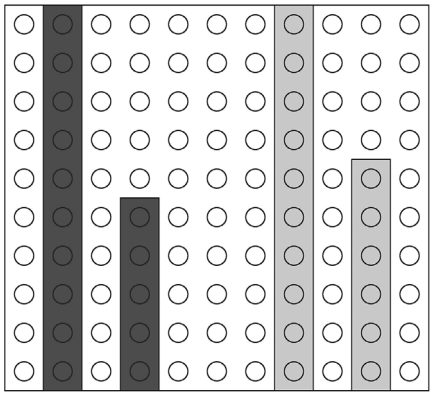

15 ◯ 16

Aufgabe 2

Stecke die Zahlen mit LEGO® Steinen. Setze dann >, < oder = ein.

a)

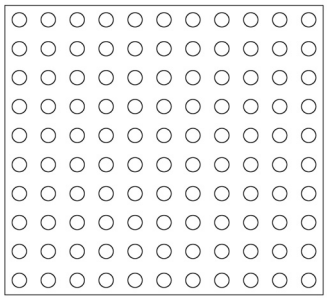

11 ◯ 18

b)

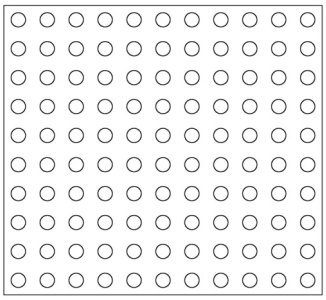

13 ◯ 13

c)

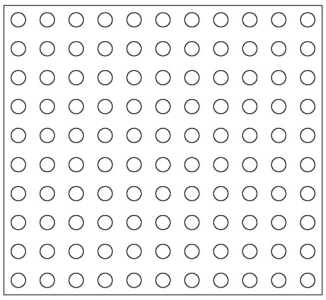

20 ◯ 10

Aufgabe 3

Stecke die Zahlen und vergleiche die Ergebnisse. Setze dann >, < oder = ein.

a) 13 ◯ 8

b) 5 ◯ 9

c) 3 ◯ 15

d) 11 ◯ 11

e) 12 ◯ 2

f) 14 ◯ 0

Marco Bettner und Erik Dinges: Mathe mit LEGO® Bausteinen
© Persen Verlag, Buxtehude