1. **Verbinde die Punkte der Geldbeträge in aufsteigender Reihenfolge. Es entsteht ein Punkt-zu-Punkt-Bild, das du an- und weitermalen darfst.**

2. **Male die Geldbeträge mit Scheinen und Münzen auf die Rückseite.**

   Beispiel: 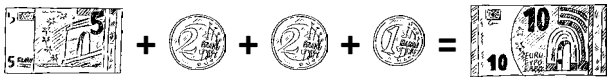

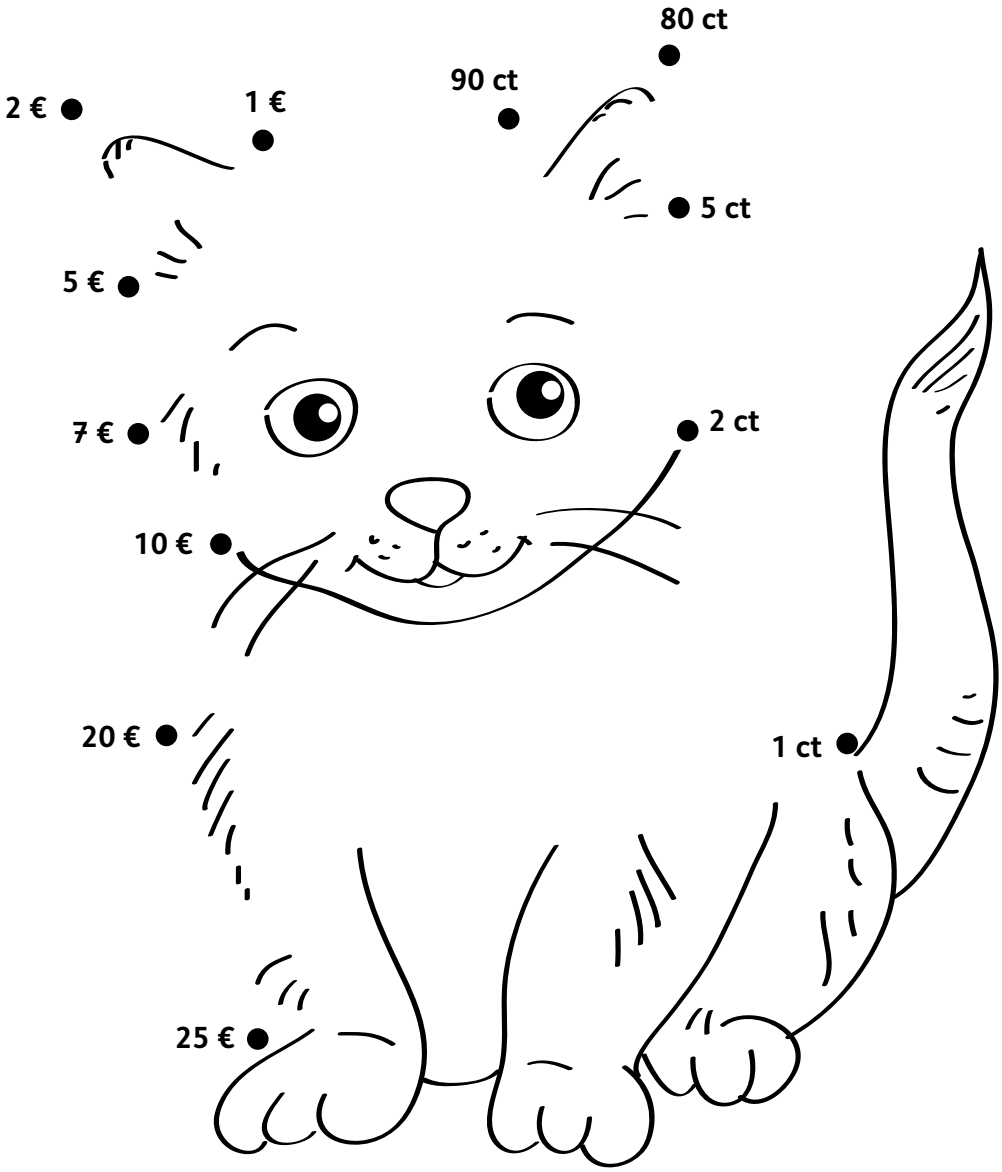

© PERSEN Verlag

Rechne die Aufgaben. Gib das Ergebnis in Kommazahlen an, z. B. 10 cm + 5 mm = 10,5 cm oder 1 m – 50 cm = 0,5 m. Verbinde die Punkte der Ergebnisse in aufsteigender Reihenfolge. Es entsteht ein Punkt-zu-Punkt-Bild, das du an- und weitermalen darfst.

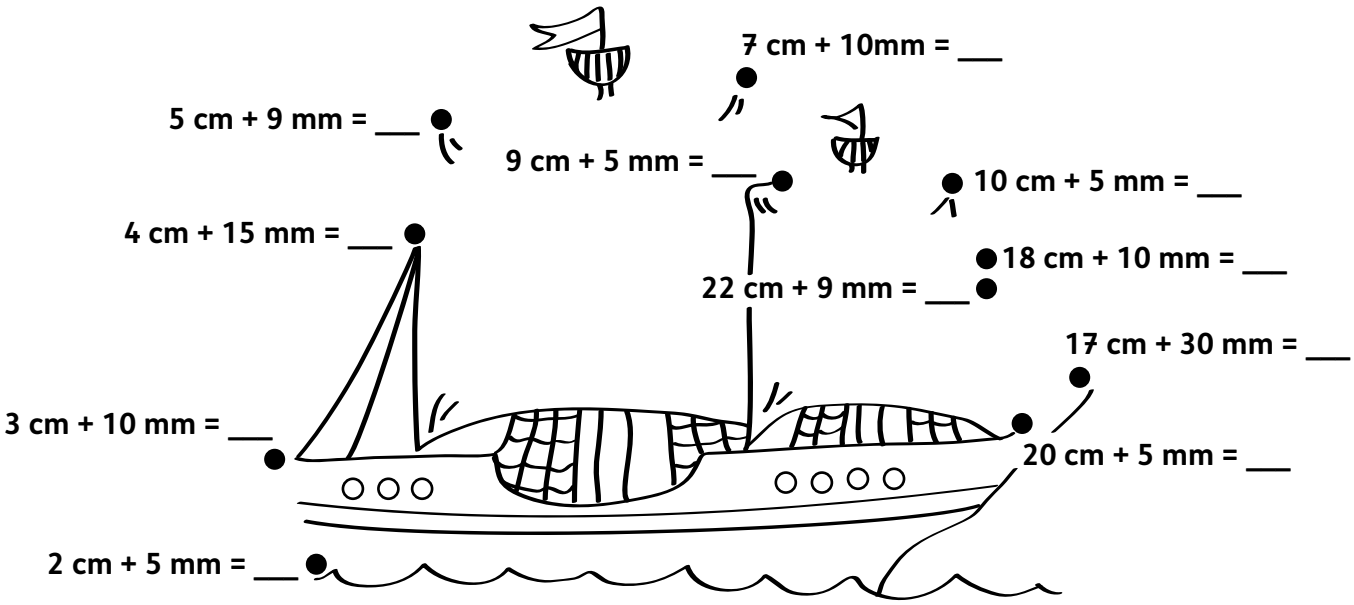

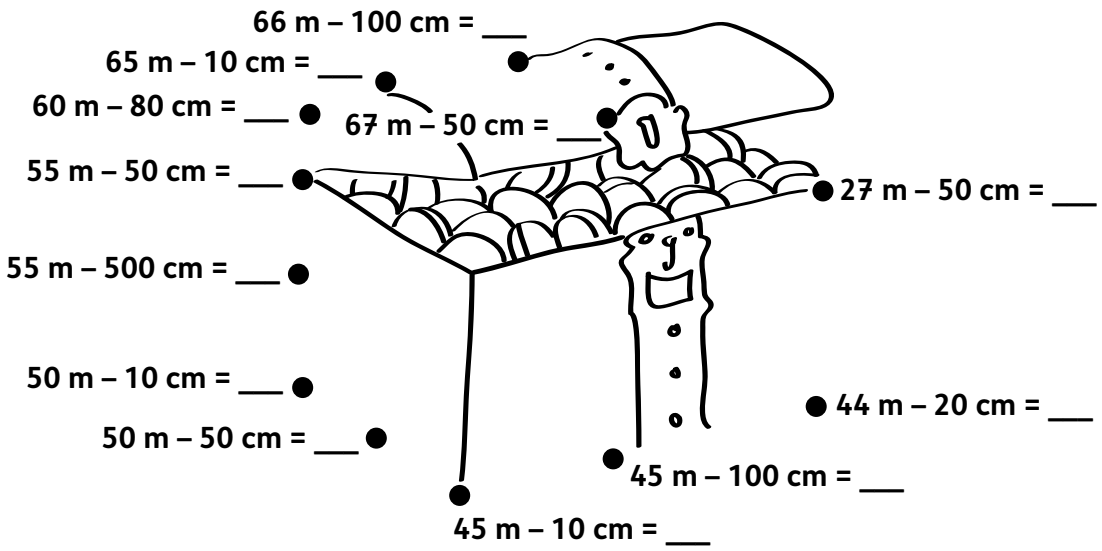

© PERSEN Verlag

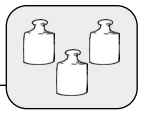

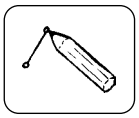

1.

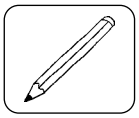

Rechne die Aufgaben. Verbinde die Punkte der Uhrzeiten in aufsteigender Reihenfolge. Es entsteht ein Punkt-zu-Punkt-Bild, das du an- und weitermalen darfst.

2. Zeichne die Uhrzeiten als Zifferblätter mit Zeigern auf die Rückseite.

Beispiel: 15:00 Uhr = 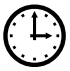

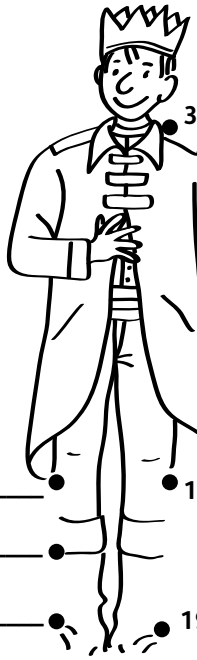

3:00 Uhr + 45 min = _____

4:00 Uhr + 15 min = _____

7:00 Uhr + 30 min = _____

8:00 Uhr + 30 min = _____

10:00 Uhr + 15 min = _____

14:00 Uhr + 15 min = _____

19:00 Uhr + 45 min = _____

20:00 Uhr + 15 min = _____

23:00 Uhr + 30 min = _____

22:30 Uhr + 30 min = _____

22:00 Uhr + 15 min = _____

21:00 Uhr + 30 min = _____

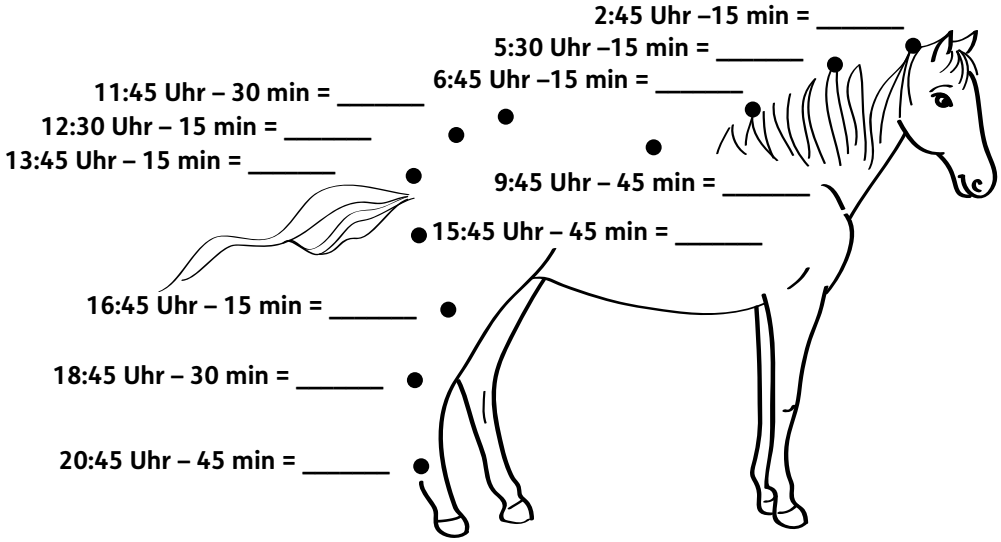

2:45 Uhr –15 min = _____

5:30 Uhr –15 min = _____

6:45 Uhr –15 min = _____

9:45 Uhr – 45 min = _____

15:45 Uhr – 45 min = _____

11:45 Uhr – 30 min = _____

12:30 Uhr – 15 min = _____

13:45 Uhr – 15 min = _____

16:45 Uhr – 15 min = _____

18:45 Uhr – 30 min = _____

20:45 Uhr – 45 min = _____

© PERSEN Verlag